La moyenne

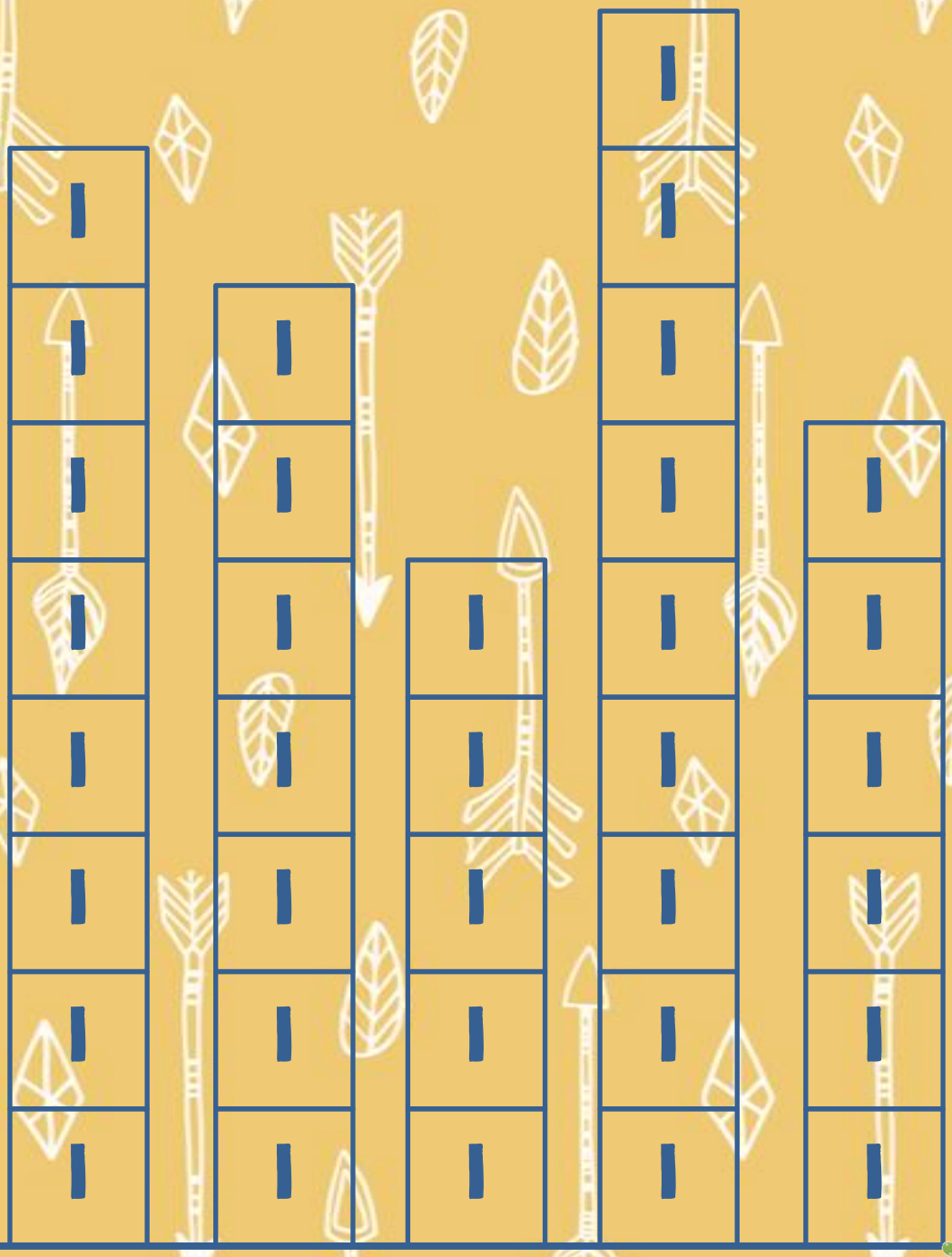

1

Les élèves des 5 classes de 5e année ont beaucoup de livres dans leur bibliothèque de classe. Chaque classe décide de donner quelques livres à la bibliothèque de la ville. Voici le nombre de livres donnés: 8, 7, 5, 9 et 6. Combien ont-ils donné de livre en moyenne?

La moyenne

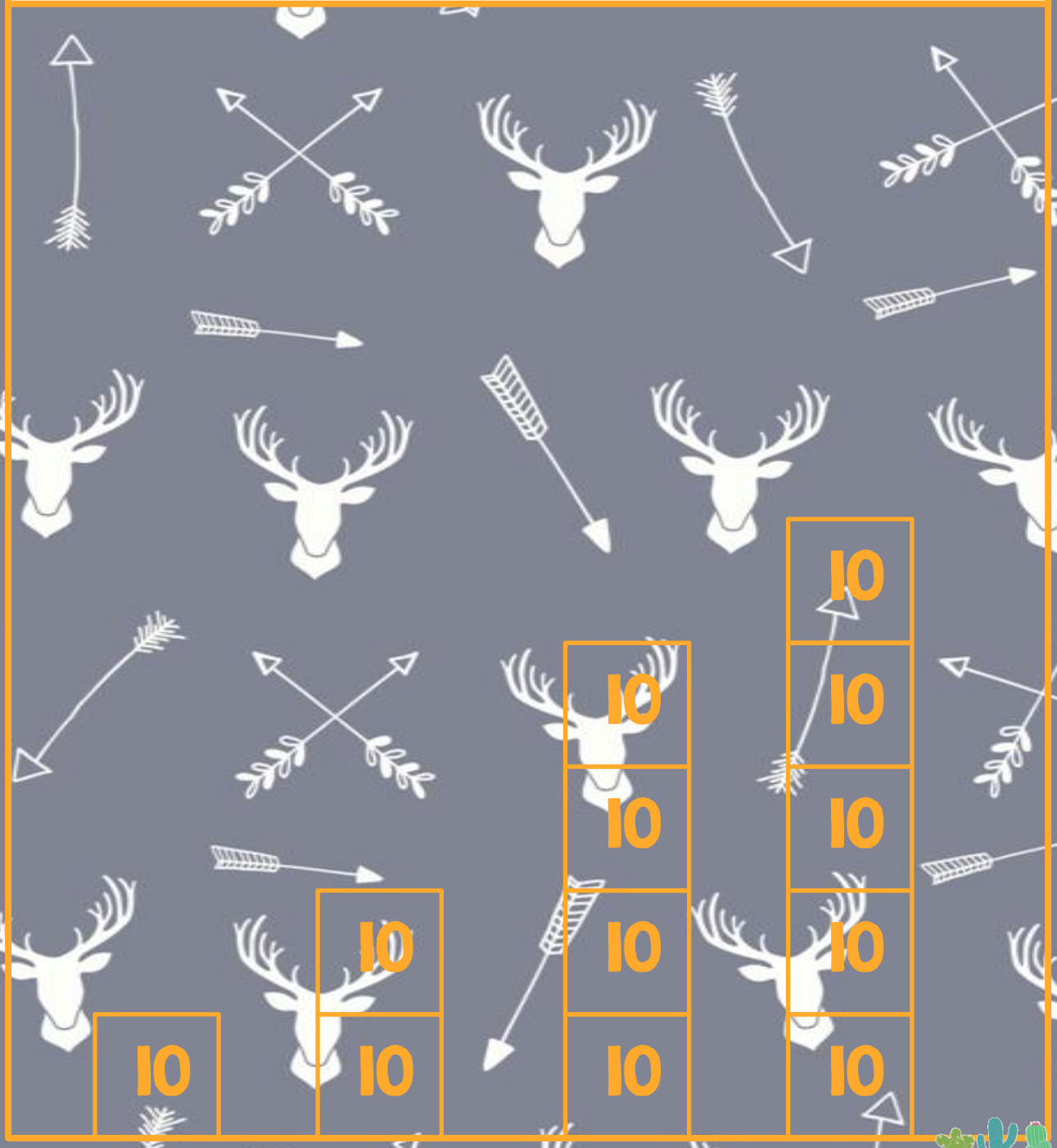

2

En magasinant ses vêtements pour l'hiver, Alexandra a dépensé 10$ pour un foulard, 20$ pour une tuque, 40$ pour des mitaines et 50$ pour un joli manteau. Combien a-t-elle dépensé en moyenne pour ses articles?

La moyenne

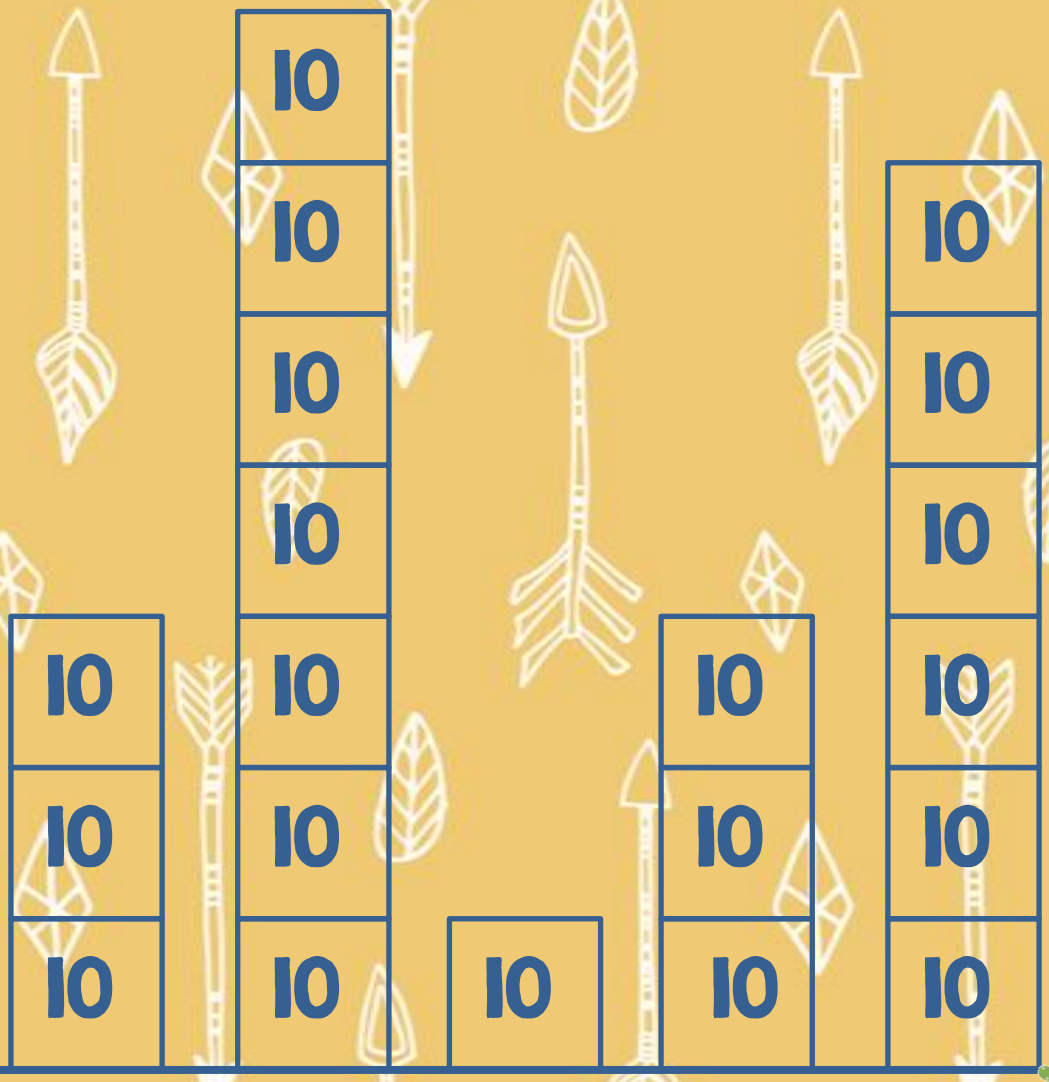

3

Trouve la moyenne des nombres suivants : 30, 70, 10, 30, et 60.

La moyenne

4

Trouve la moyenne des nombres suivants: 9, 5, 4, 2, 1 et 3.

La moyenne

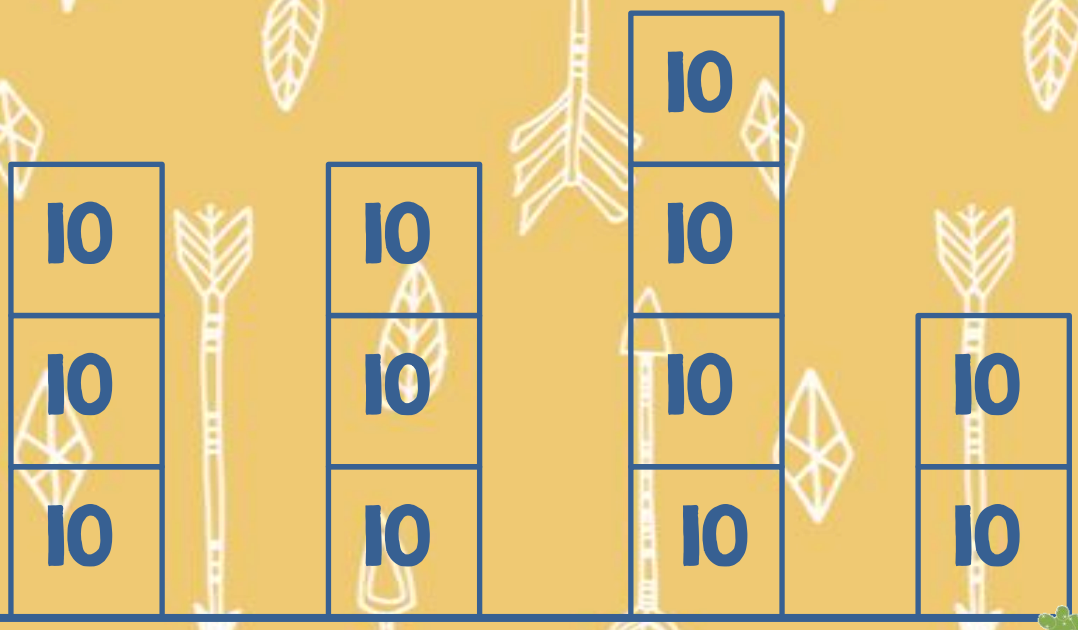

5

Voici les points accumulés par les meilleurs marqueurs de la ligue de hockey: 30, 30, 40 et 20. Combien de points ont-ils accumulés en moyenne?

La moyenne

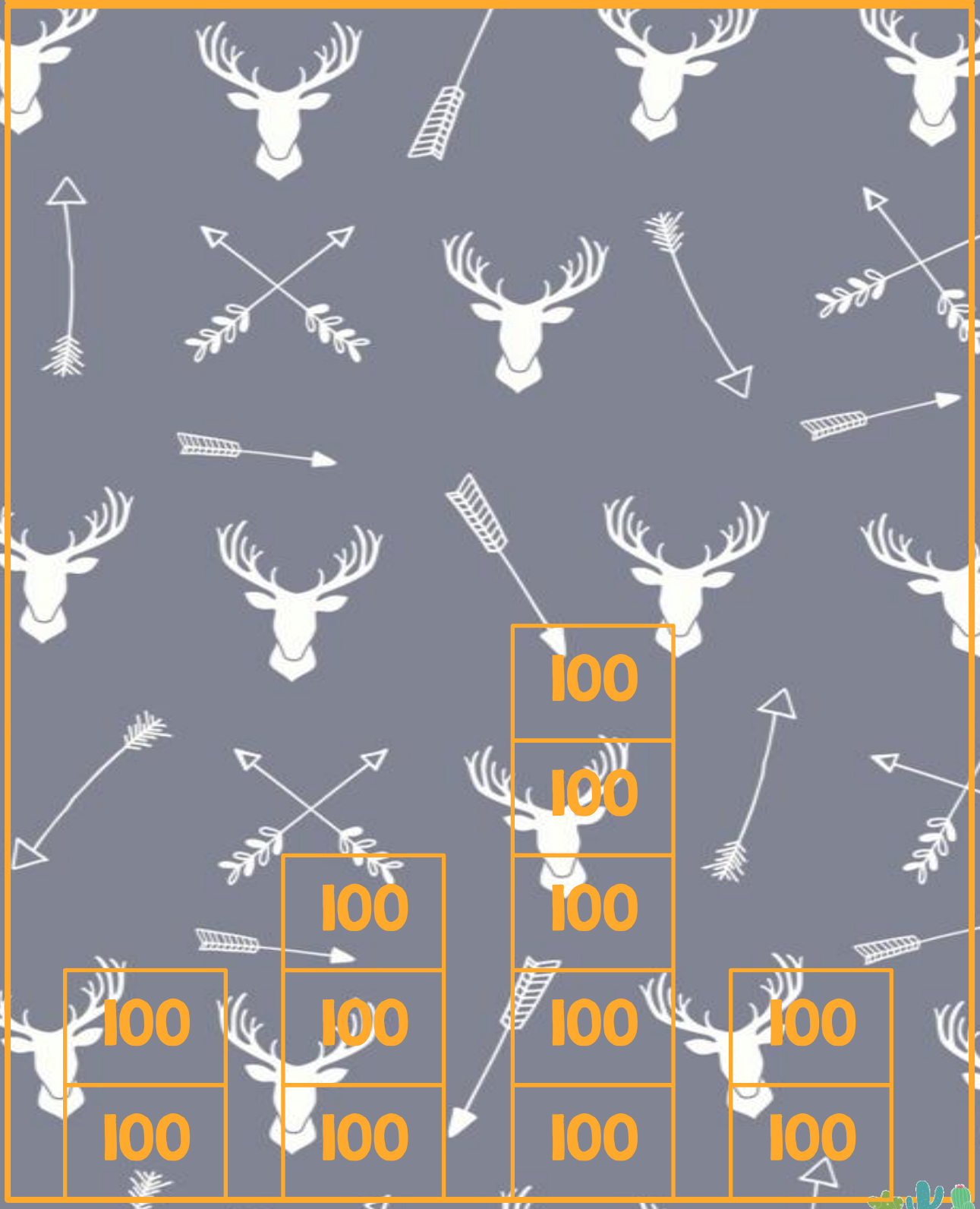

6

Trouve la moyenne des nombres suivants: 200, 300, 500, et 200.

La moyenne

7

Le groupe de musique rock Les Trois Cactus a décidé de faire une série de 6 spectacles. Très populaire, 700 personnes sont venues les voir le premier soir, 600 le deuxième et 900 le troisième soir. Au quatrième et au cinquième spectacle, 400 personnes sont venues. Finalement, 600 personnes sont venues au dernier spectacle. Combien de spectateurs y a-t-il eu en moyenne à chaque spectacle du groupe rock Les Trois Cactus?

La moyenne

8

Si la moyenne des nombres suivants est 8, trouve quel est le nombre manquant. Tu dois donc trouver le 4e nombre. Voici les nombres: 9, 6, 9 et _?_ .

La moyenne

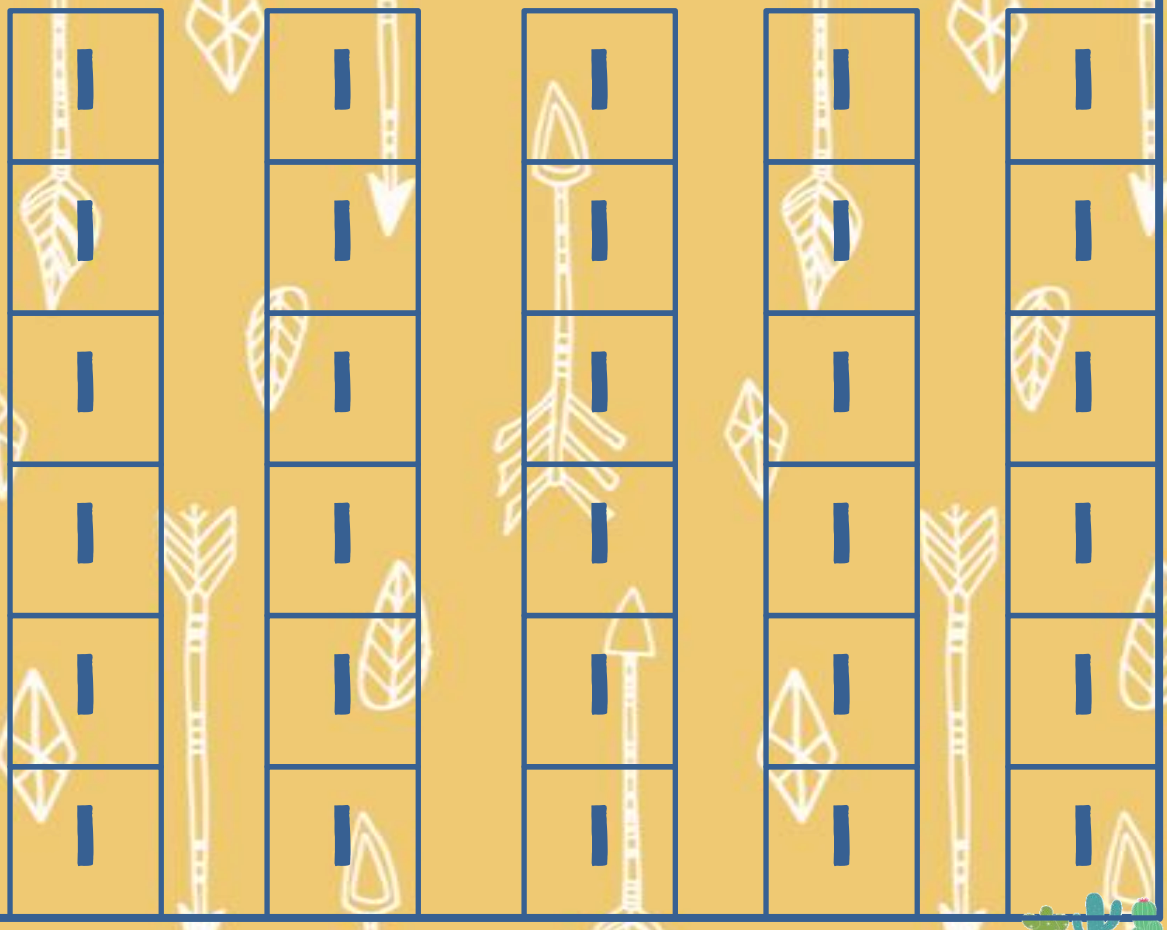

9

L'âge moyen des enfants de la famille Goyer est 6 ans. Martha a 8 ans, John a 3 ans, Rémi a 9 ans et Anabelle a 5 ans. Quel est l'âge de Raoul? Petit indice: Raoul et un autre enfant de la famille Goyer sont des jumeaux.

La moyenne

10

Trouve le nombre manquant en te servant de la moyenne. Nombres: 35, 45, 90, 10 et _?_.
La moyenne de ces 5 nombres est 50.

Feuille réponse

1)
2)
3)
4)
5)
6)
7)
8)
9)
10)

Trois filles et l'enseignement autrement

Corrigé

1) La moyenne est 7.

2) La moyenne est 30.

3) La moyenne est 40.

4) La moyenne est 4.

5) La moyenne est 30.

6) La moyenne est 300.

7) La moyenne est 640.

8) Le nombre manquant est 8.

9) Raoul a 5 ans.

10) Le nombre manquant est 70.

Carrés à découper pour faire la manipulation de la moyenne

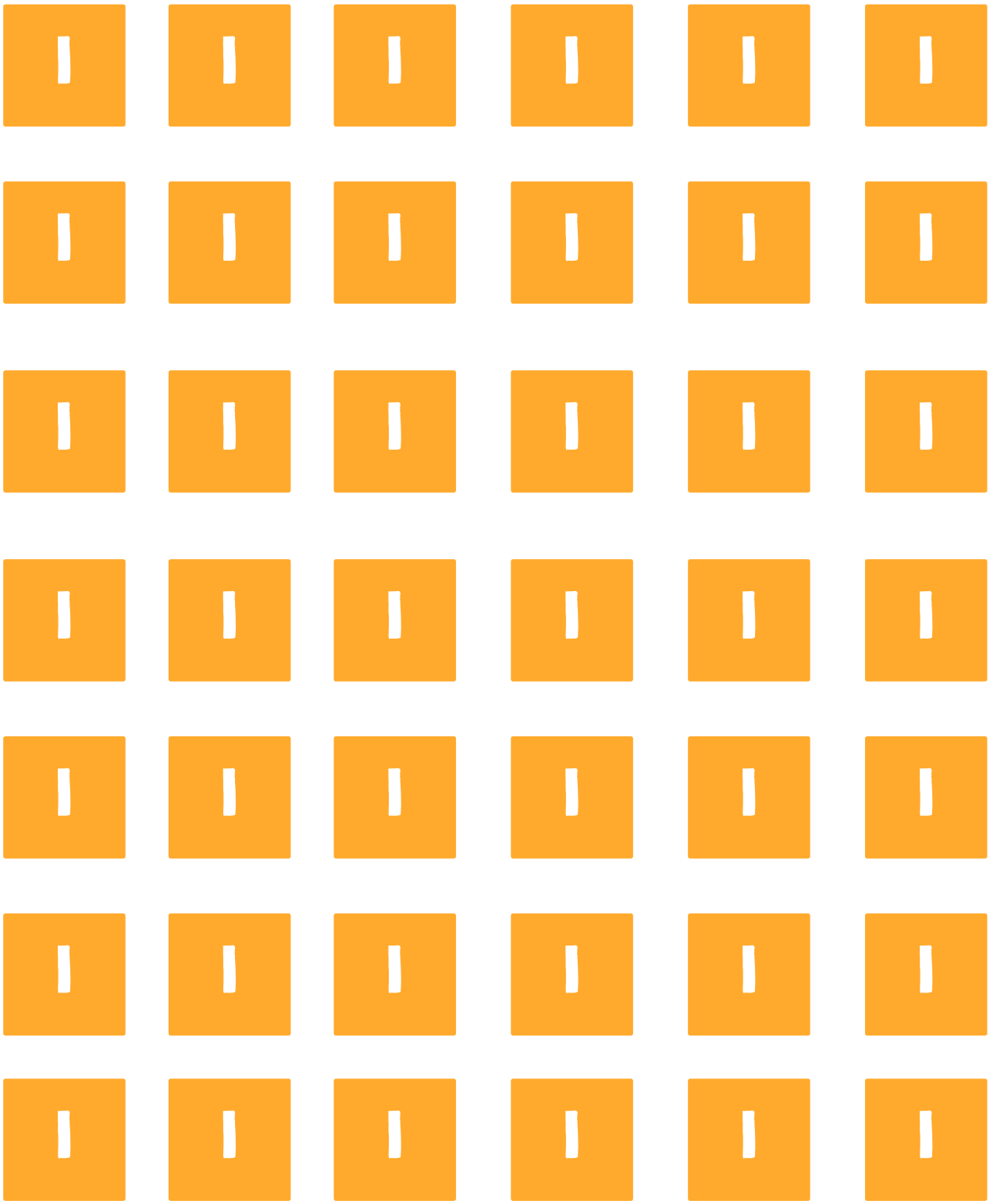

Trois filles et l'enseignement autrement

Carrés à découper pour faire la manipulation de la moyenne

10	10	10	10	10	10
10	10	10	10	10	10
10	10	10	10	10	10
10	10	10	10	10	10
10	10	10	10	10	10
10	10	10	10	10	10
10	10	10	10	10	10

Trois filles et l'enseignement autrement

Carrés à découper pour faire la manipulation de la moyenne

100	100	100	100
100	100	100	100
100	100	100	100
100	100	100	100
100	100	100	100
100	100	100	100
100	100	100	100

Trois filles et l'enseignement autrement